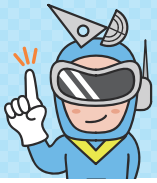

なんじ なんぷん

ただしい とけいを こたえましょう１（１）

ねん　　くみ　なまえ

1 7じ10ぷんの とけいは どれですか。

あ

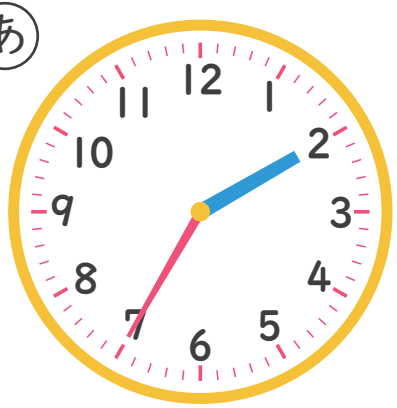

い

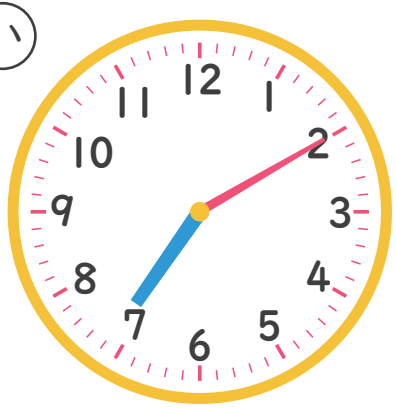

う

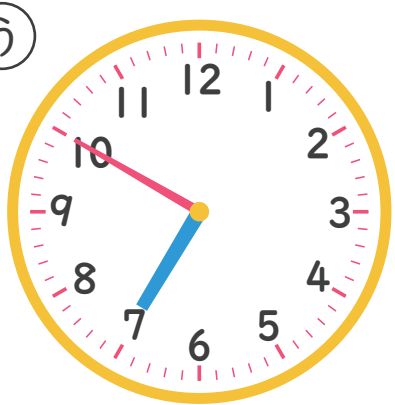

こたえ　い

2 3じ55ふんの とけいは どれですか。

あ

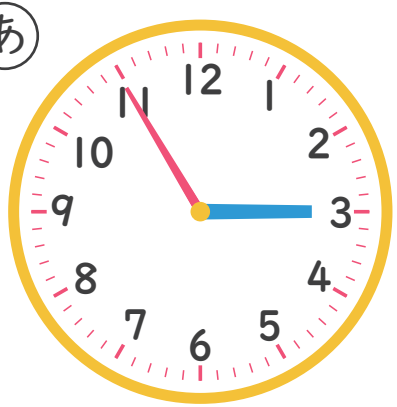

い

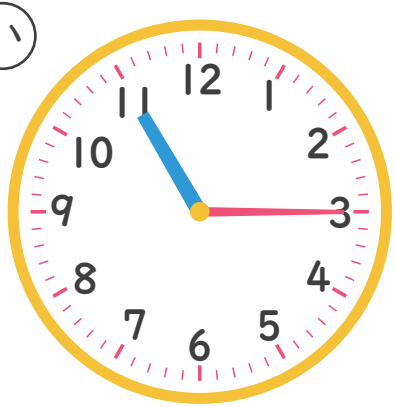

う

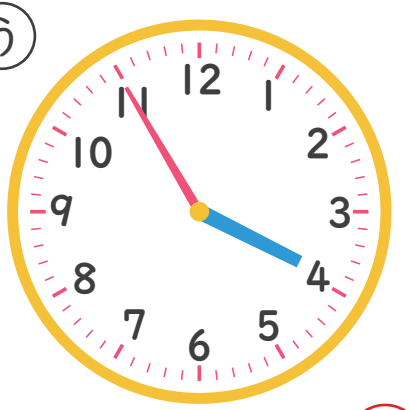

こたえ　う